



じこくと時間

とけいを見て答えましょう2 (6)


ねん
年

くみ
組

なまえ
名前


つぎの時間は 何分ですか。

1




こた
答え

2




こた
答え

3



こた
答え

4



こた
答え